Compte les formes avec Chaminou

Compte les formes (carré, rectangle, triangle et cercle) qui composent les dessins ci-dessous, puis écris le chiffre correspondant dans l'espace réservé !

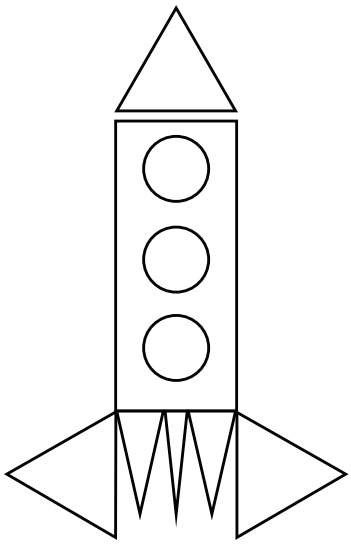

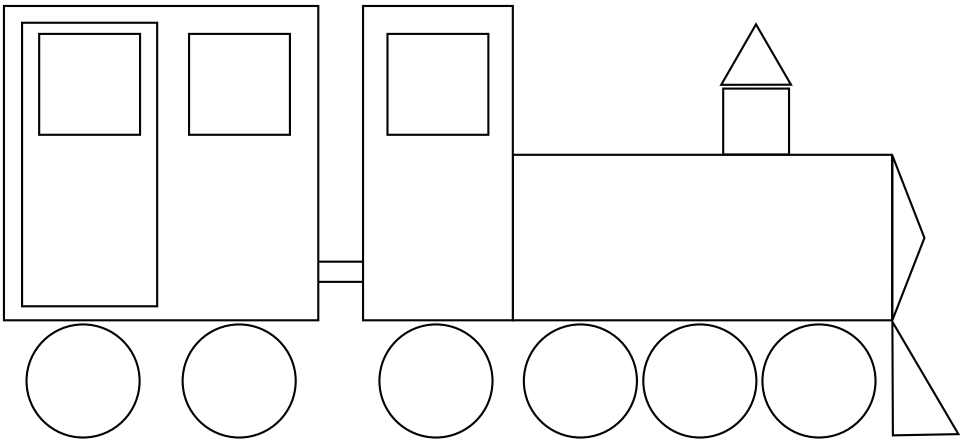

La fusée

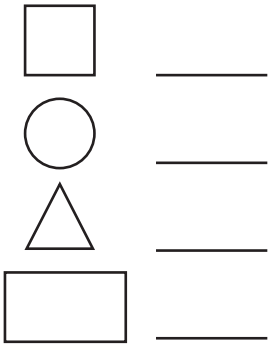

Le train

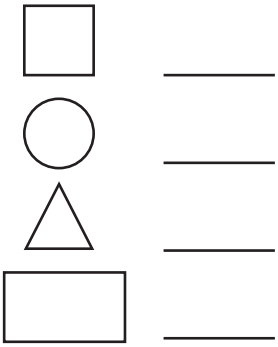

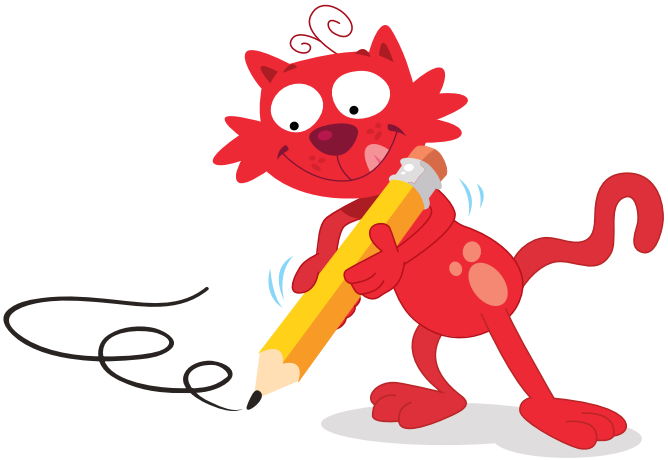

Conception : Équipe Naître et grandir Illustrations : Franfou et Gettyimages

- L'UNIVERS DE -
CHAMINOU

naître ET grandir